DOĞRUSAL DENKLEMLER - 1

1. Tablo: Kumbarada Biriken Para Miktarı

Gün (x)	Para miktarı (y)
1	25 TL
2	30 TL
3	35 TL
...	...

Yukarıdaki tablo, içinde 20 TL bulunan kumbarasına her gün 5 lira atan Ali'nin biriktirdiği para miktarını göstermektedir.

Ali'nin kumbarasında biriken para miktarı ile gün sayısı arasında doğrusal bir ilişki bulunduğuna göre bu ilişkiyi ifade eden denklem aşağıdakilerden hangisidir?

A) $y = \frac{x}{20} + 5$ B) $y = 20 + \frac{x}{5}$

C) $y = 20x + 5$ D) $y = 20 + 5x$

2. **Denklemi 2x – 3y = 6 olan doğrunun grafiği için**

I. x eksenini (3, 0) noktasında keser.

II. y eksenini (0, 2) noktasında keser.

III. (6, 2) noktasından geçer.

ifadelerinden hangisi ya da hangileri doğrudur?

A) Yalnız I B) I ve II

C) I ve III D) I, II ve III

3.

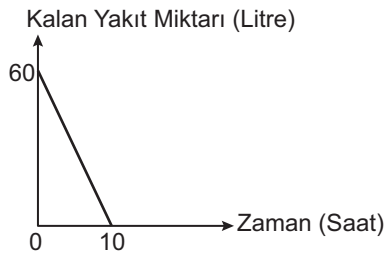

Yukarıdaki grafik bir aracın deposunda kalan yakıt miktarının geçen süreye göre değişimini göstermektedir.

Grafiğe göre 4 saatin sonunda aracın deposunda kaç litre yakıt kalır?

A) 40 B) 36 C) 32 D) 30

4. **Denklemi 3x + 4y = 12 olan doğrunun grafiği aşağıdakilerden hangisidir?**

A)

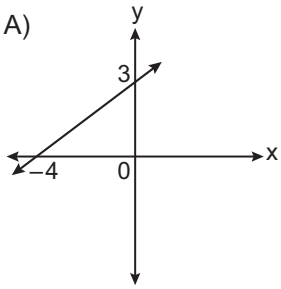

B)

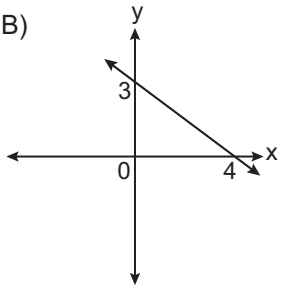

C)

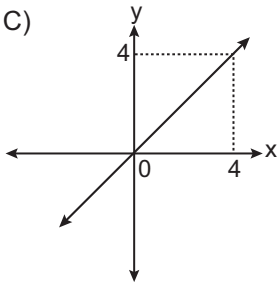

D)

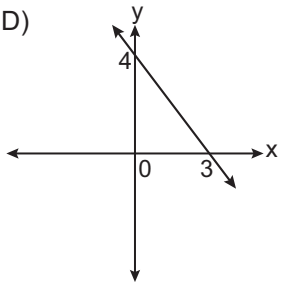

5. Evinden iş yerine taksiyle giden Yiğit Bey, taksimetre açılış fiyatı için 3,10 TL ve her 100 m için 0,27 TL ödemiştir.

Yiğit Bey bu yol için taksiciye toplam 16,6 TL ödediğine göre evinin iş yerine uzaklığı kaç kilometredir?

A) 3 B) 4 C) 5 D) 6

6.

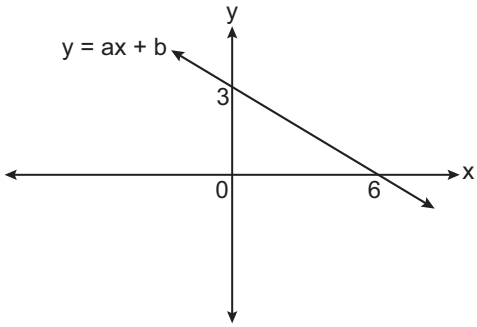

Koordinat sisteminde y = ax + b doğrusunun grafiği verilmiştir.

Buna göre a+b kaçtır?

A) $\frac{5}{2}$ B) $\frac{7}{2}$ C) 4 D) 8

MEB 2016 - 2017 ● Ölçme, Değerlendirme ve Sınav Hizmetleri Genel Müdürlüğü ● http : / / odsgm. meb. gov. tr/ kurslar

DOĞRUSAL DENKLEMLER - 1

7. Aşağıda denklemi verilen doğrulardan hangisinin grafiği orijinden geçer?

A) $3x + 2y - 12 = 0$ B) $3x - y = 0$
C) $4x - 1 = 0$ D) $y - 4 = 0$

8. Bir satıcı, elindeki 120 makinenin her gün 3 tanesini satmaktadır. Satıcının elinde kalan makine sayısı ile gün sayısı arasında doğrusal bir ilişki vardır.

Buna göre

I. Bu ilişkiyi ifade eden denklem $y = 120 - 3x$ 'tir.
II. Gün sayısı bağımlı değişkendir.
III. Satıcının elinde kalan makine sayısı bağımsız değişkendir.
IV. Otuzuncu günün sonunda satıcının elinde 30 makine kalır.

ifadelerinden hangileri doğrudur?

A) I ve II B) III ve IV
C) II ve III D) I ve IV

9. Koordinat sisteminde A(3a + 1, b – 3) ve B(2a – 1, 2b) noktalarından geçen doğru y eksenine paraleldir.

Buna göre aşağıdakilerden hangisi her zaman doğrudur?

A) $a = -2$ B) $b = -3$
C) $a + b = 2$ D) $a - b = 2$

10. A(1, –4), B(–4, 16) ve C(a, b) noktaları doğrusaldır.

a ve b birer tam sayı olduğuna göre a + b aşağıdakilerden hangisi olabilir?

A) –8 B) –6 C) –4 D) –2

11. $y = 3x + 2$ doğrusunun grafiği aşağıdaki noktaların hangisinden geçmez?

A) (0, 2) B) (2, 8)
C) (–2, –4) D) (–3, 11)

12. A şehrinden B şehrine giden bir aracın zamana bağlı aldığı yolun değişimini gösteren grafik aşağıdaki bilgilere göre çizilecektir.

I. Araç A şehrinden yola çıkarak saatte 80 km sabit hızla 3 saat yol almıştır.
II. 4. saatin başından itibaren saatte 120 km sabit hızla 2 saat yol almıştır.
III. 5. saatin sonunda 1 saat mola vermiştir.
IV. Moladan sonra saatte 60 km sabit hızla 4 saat yol alarak B şehrine varmıştır.

Buna göre yukarıdaki ifadelerden hangisinde çizilecek grafik x eksenine paraleldir?

A) I B) II C) III D) IV

MEB 2016 - 2017 • Ölçme, Değerlendirme ve Sınav Hizmetleri Genel Müdürlüğü • http : / / odsgm. meb. gov. tr/ kurslar

KAZANIM KAVRAMA TESTİ
ÖLÇME, DEĞERLENDİRME VE SINAV HİZMETLERİ GENEL MÜDÜRLÜĞÜ

Adı :.....
Soyadı :.....
Sınıf :.....
No :.....

1	2	3	4	5	6	7	8	9	10	11	12
A	A	A	A	A	A	A	A	A	A	A	A
B	B	B	B	B	B	B	B	B	B	B	B
C	C	C	C	C	C	C	C	C	C	C	C
D	D	D	D	D	D	D	D	D	D	D	D
E	E	E	E	E	E	E	E	E	E	E	E

Doğru :.....
Yanlış :.....
Boş :.....
Puan :.....